Рассмотри картинки. Реши примеры на сложение и впиши полученные ответы в пустые клетки.

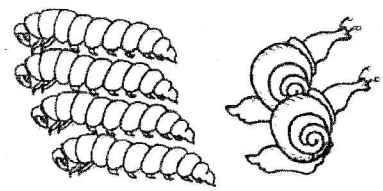

4 + 2 =

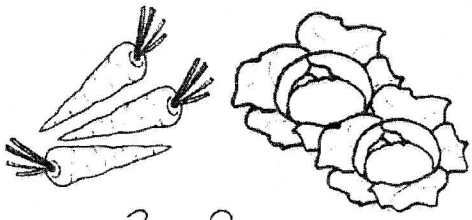

3 + 2 =

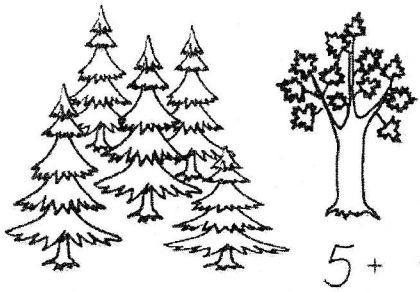

5 + 1 =

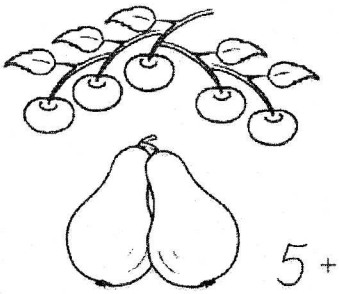

5 + 2 =

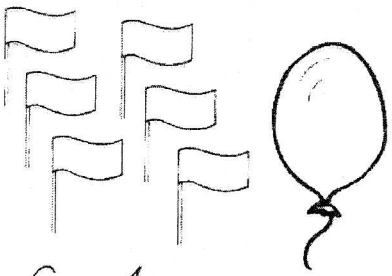

6 + 1 =

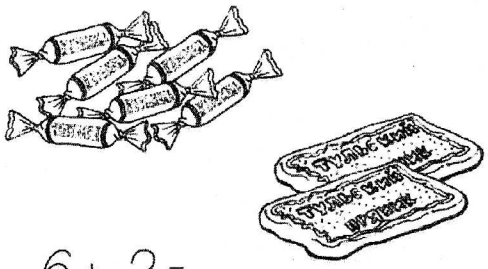

6 + 2 =

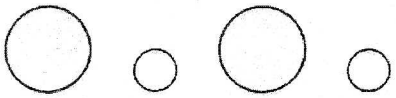

2 +1 → ☐ +2 → ☐ +1 → ☐ +2 → ☐ +1 → 9

- Впиши недостающие цифры. Раскрась только тех рыбок, на спинках которых по семь чешуек.

7	
7	0
0	
6	1
1	
5	
2	
4	
3	

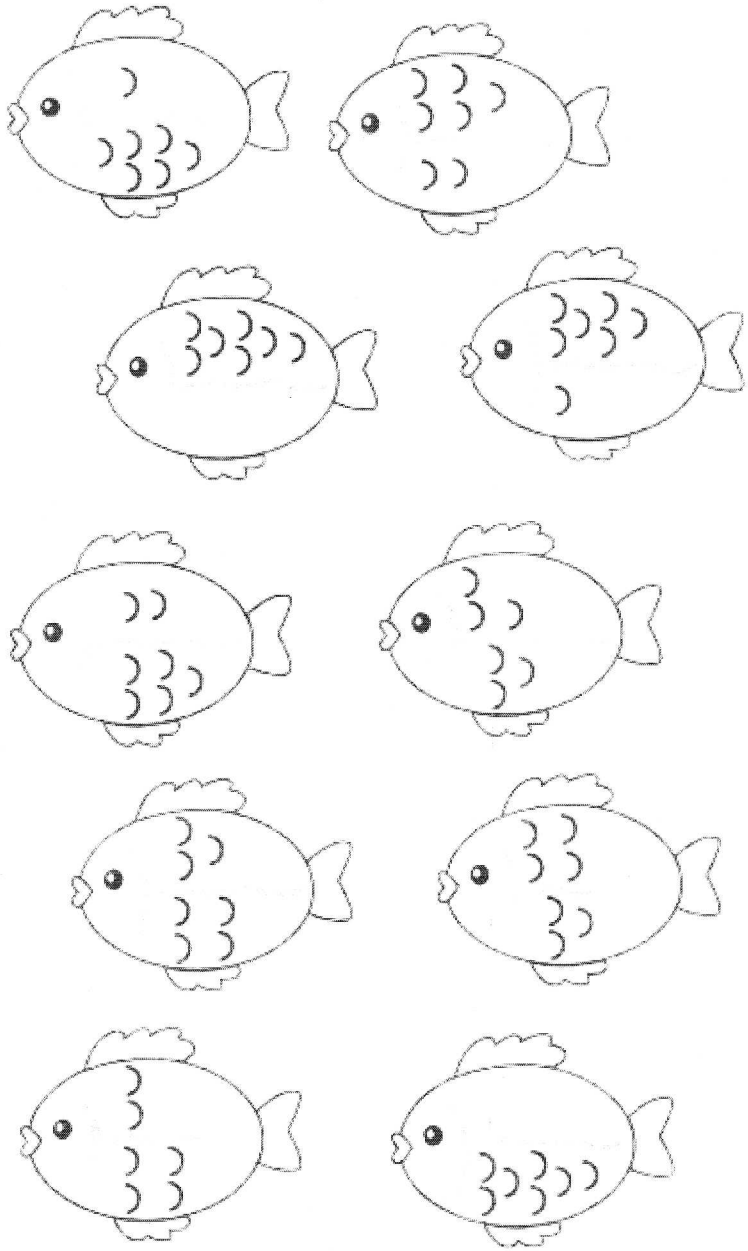

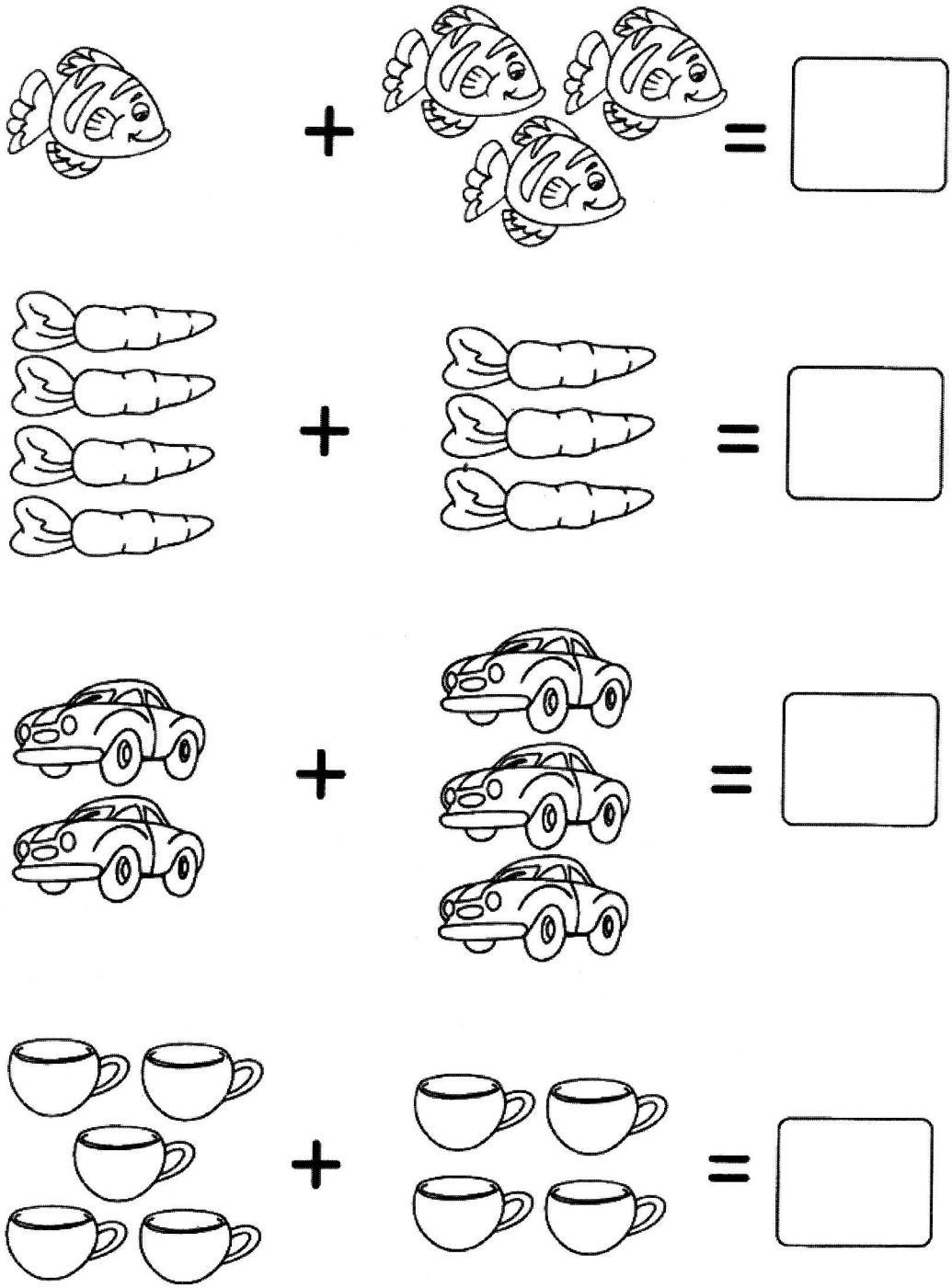

Рассмотри картинки. Сосчитай предметы и реши примеры на вычитание.

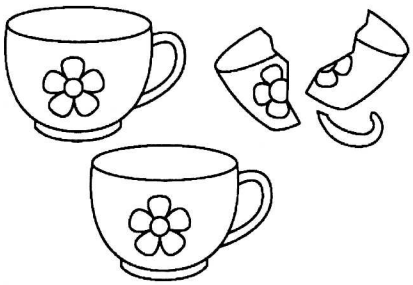

3 – 1 = ☐

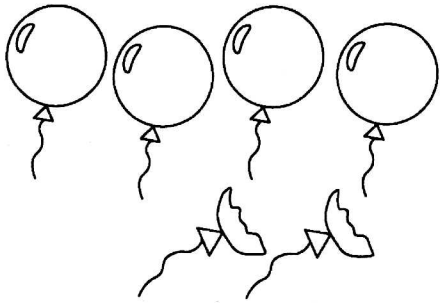

4 – 2 = ☐

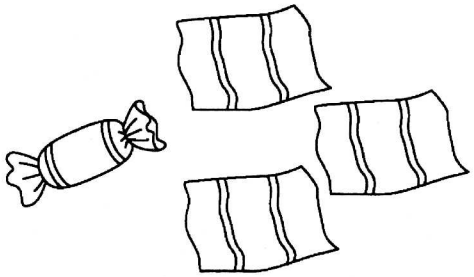

4 + 3 = ☐

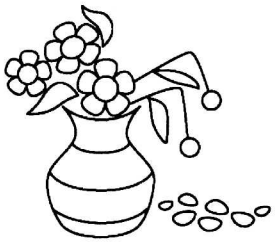

5 – 2 = ☐

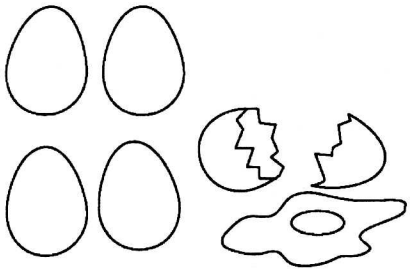

5 – 1 = ☐

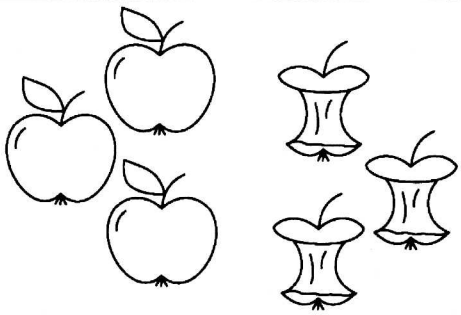

6 – 3 = ☐

Реши задачи:

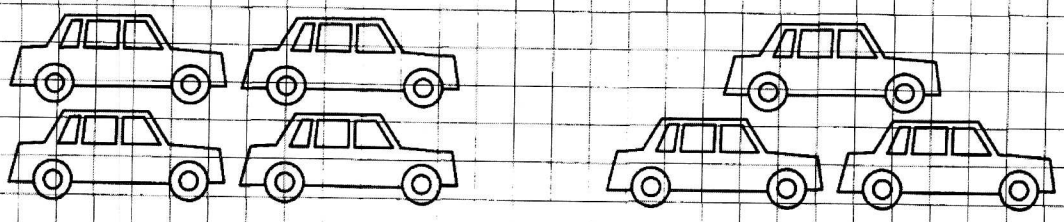

В гараже было 7 машин. Уехали 3 машины.
Сколько машин осталось в гараже?

Запиши решение.

□ – □ = □

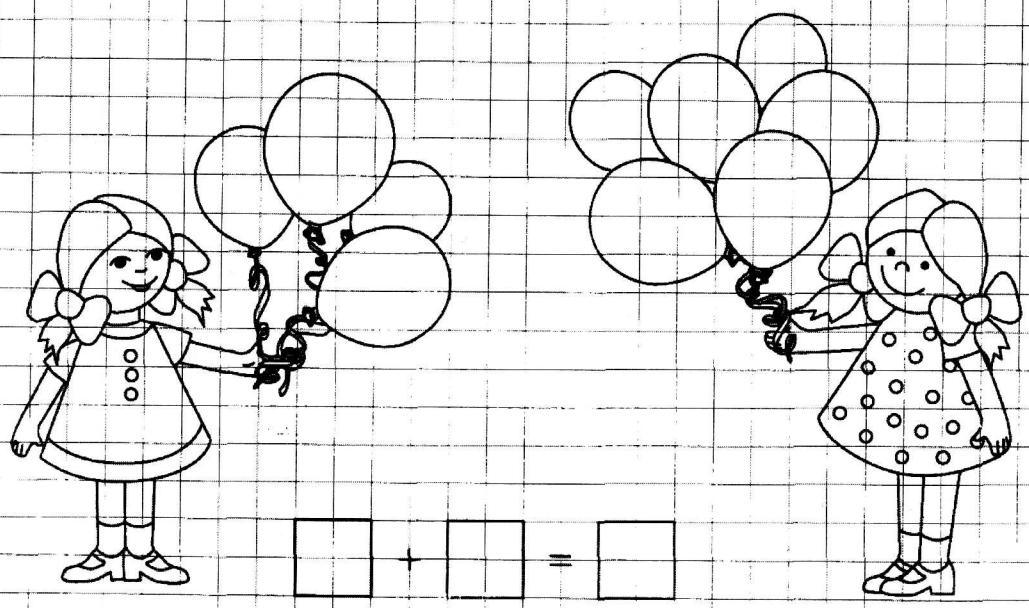

У Кати 4 шарика, а у Маши 6 шариков.
Сколько всего шариков у девочек?

□ + □ = □